Координати

Движи се според легендата од местото Р до местото А.

↑ нагоре

→ надесно

↓ надолу

← налево

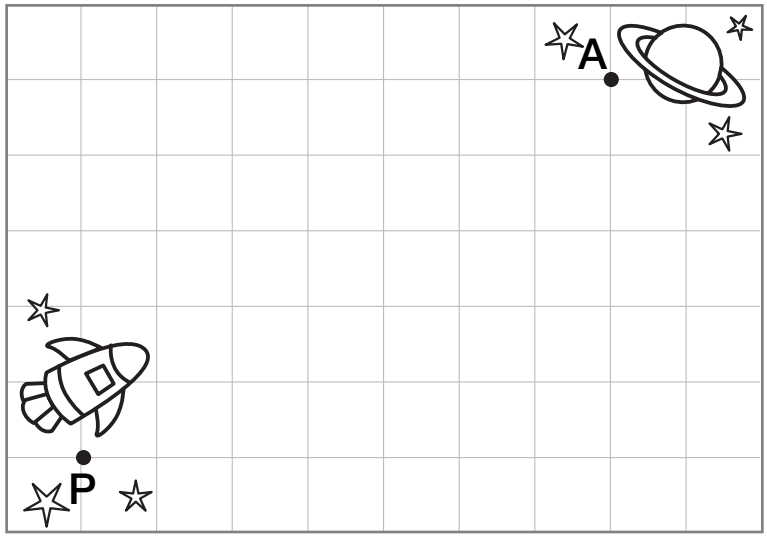

2 → 3 ↑ 2 → 1 ↓ 3 → 3 ↑

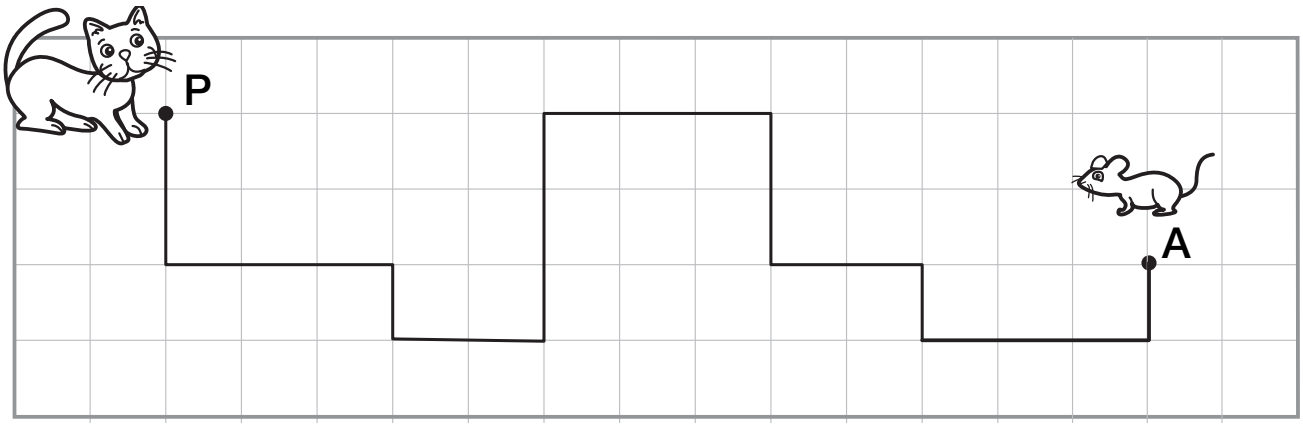

Запиши со знаци како мачката ќе стигне од местото Р до местото А.

.....

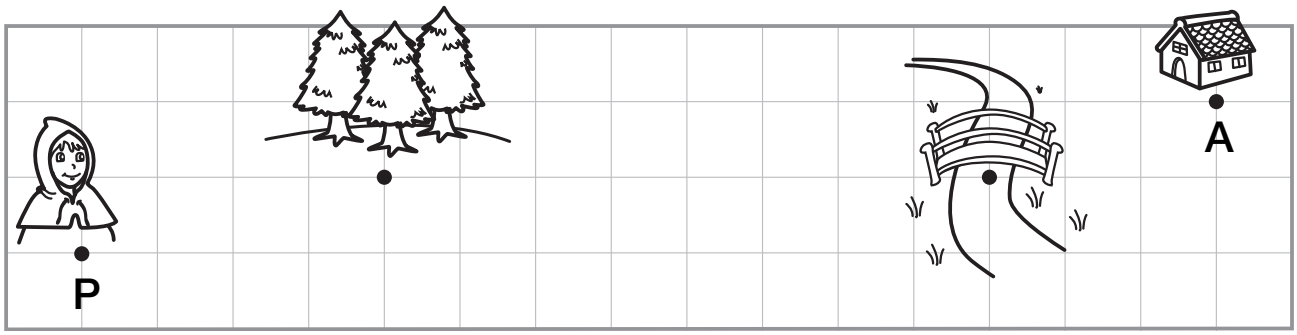

Запиши го патот на Црвенкапа, од местото Р до шумата, преку мостот до куќарката.

.....

Цел: Се ориентира во простор. Знае да се движи по насоки